図形の回転1

なまえ

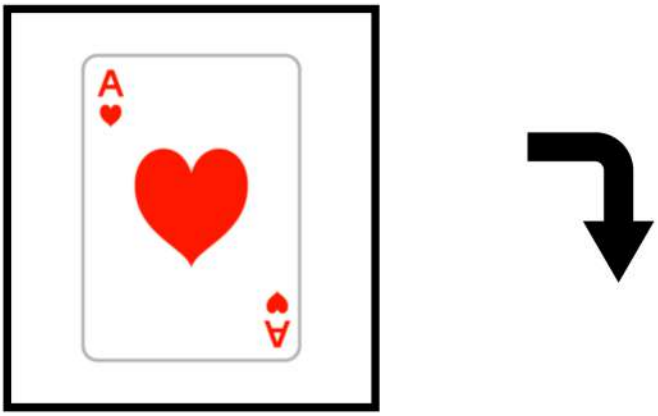

うえの　みほんのずを　やじるしのむきに
１かい　まわすと　どうなりますか？
ただしいものに　〇を　つけましょう

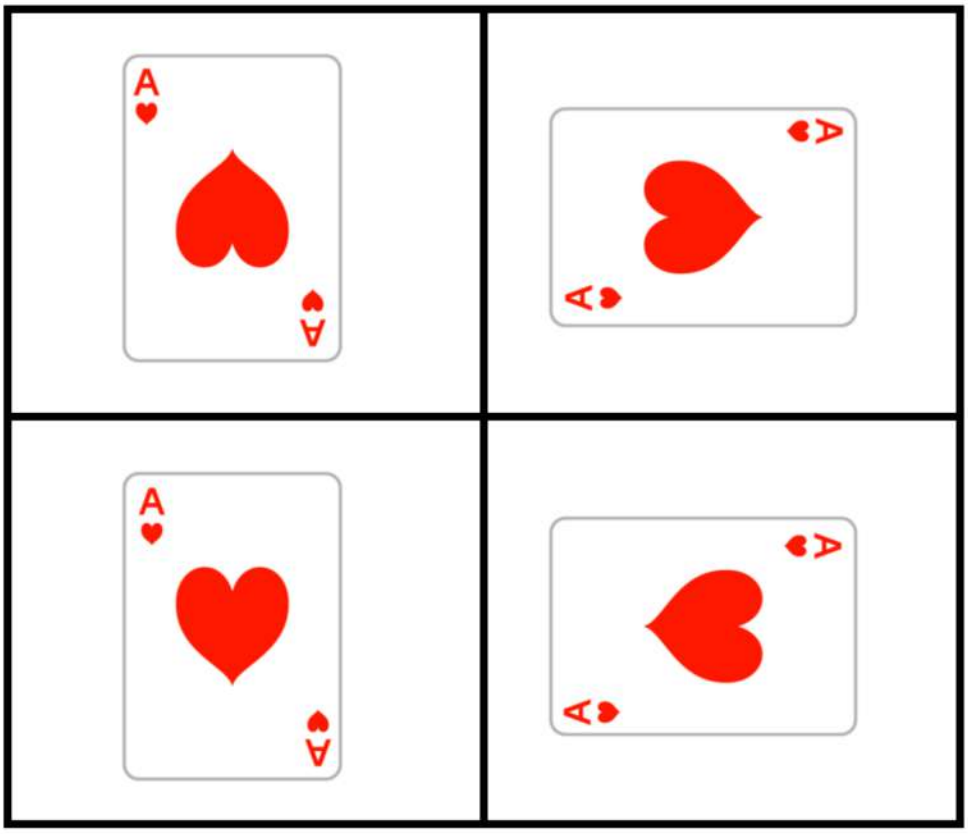

図形の回転2

なまえ

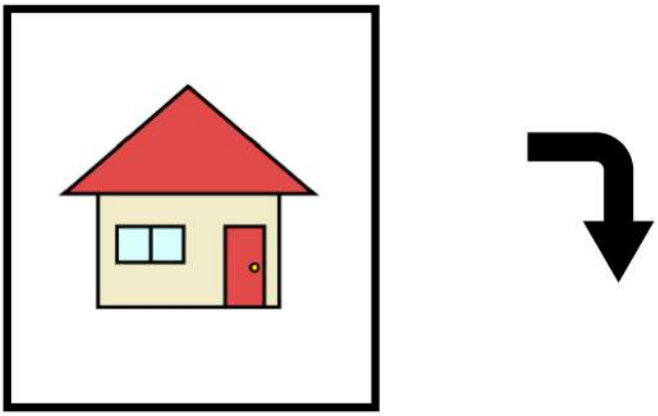

うえの　みほんのずを　やじるしのむきに
１かい　まわすと　どうなりますか？
ただしいものに　〇を　つけましょう

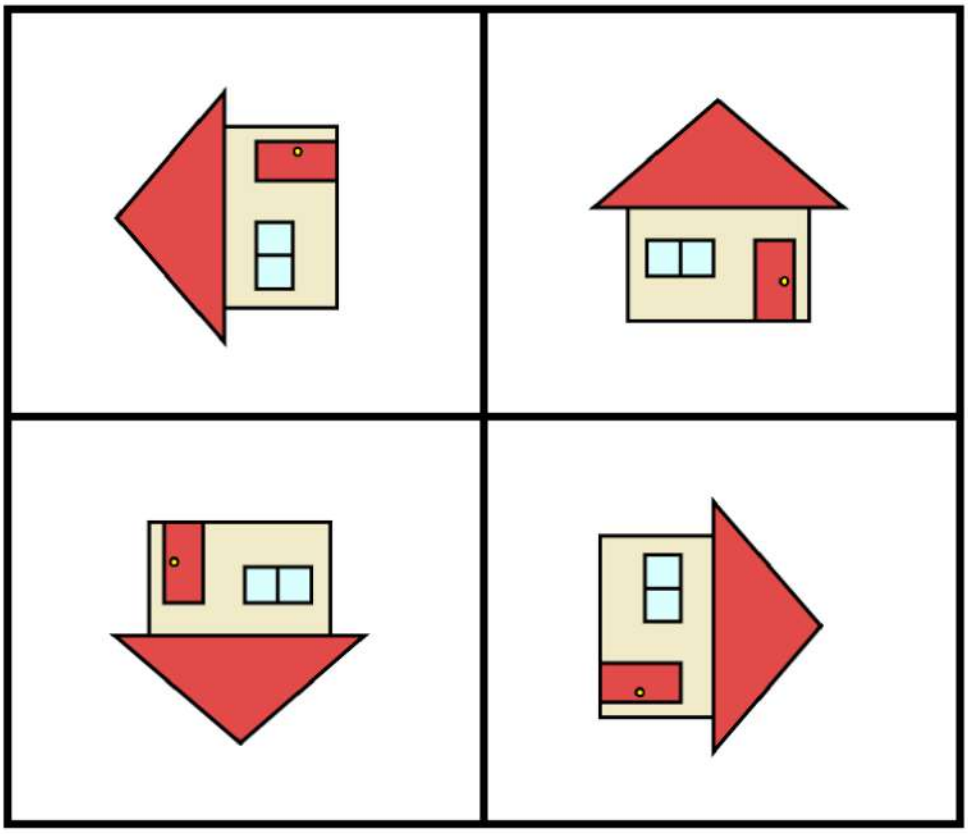

図形の回転3

なまえ

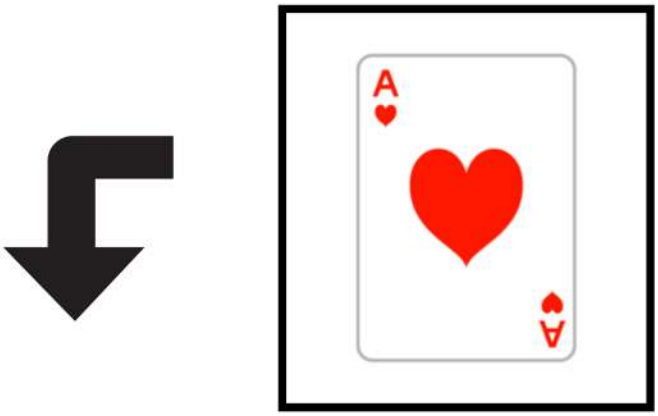

うえの　みほんのずを　やじるしのむきに
１かい　まわすと　どうなりますか？
ただしいものに　〇を　つけましょう

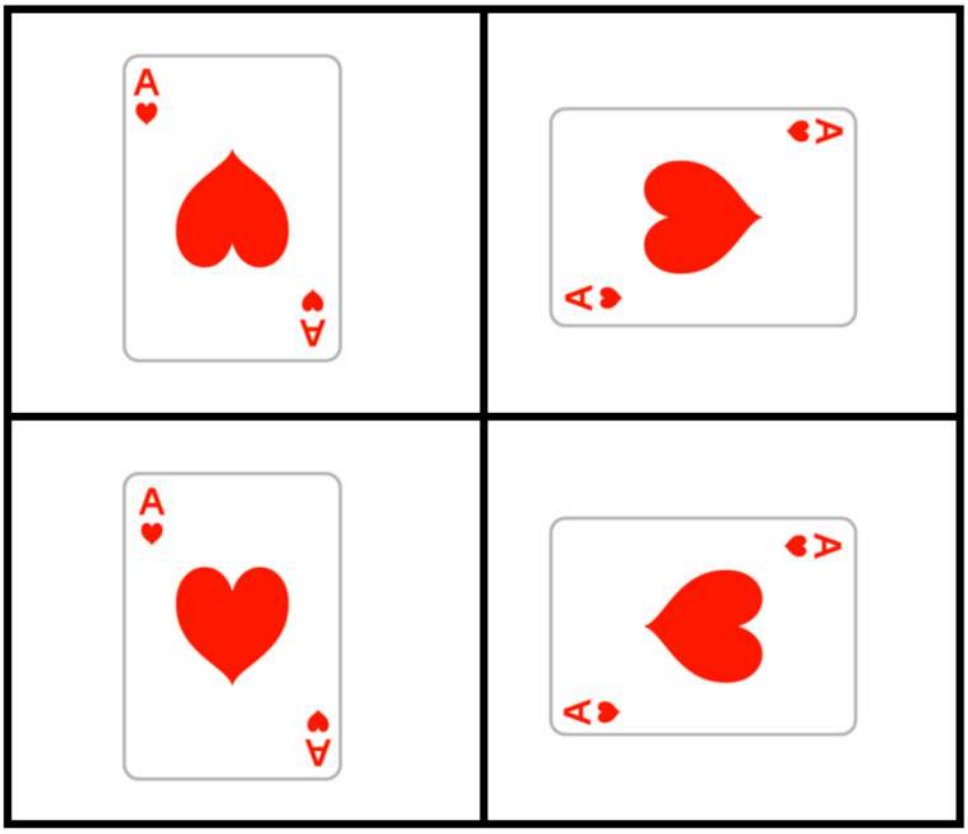

図形の回転4

なまえ

うえの　みほんのずを　やじるしのむきに

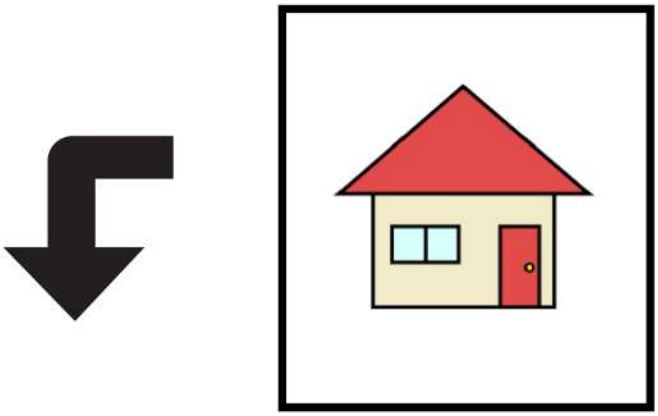

１かい　まわすと　どうなりますか？
ただしいものに　〇を　つけましょう

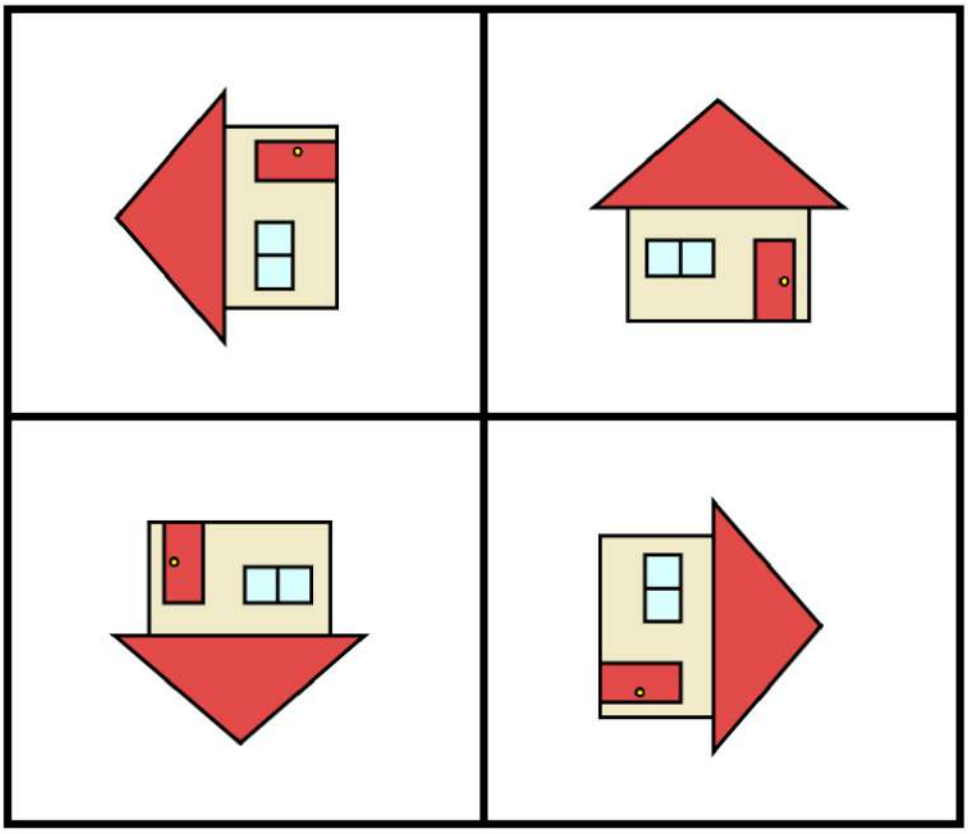

図形の回転5

なまえ

うえの　みほんのずを　やじるしのむきに

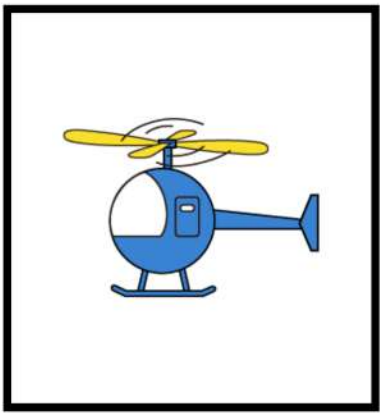

2かい　まわすと　どうなりますか？
ただしいものに　〇を　つけましょう

1かいめ

2かいめ

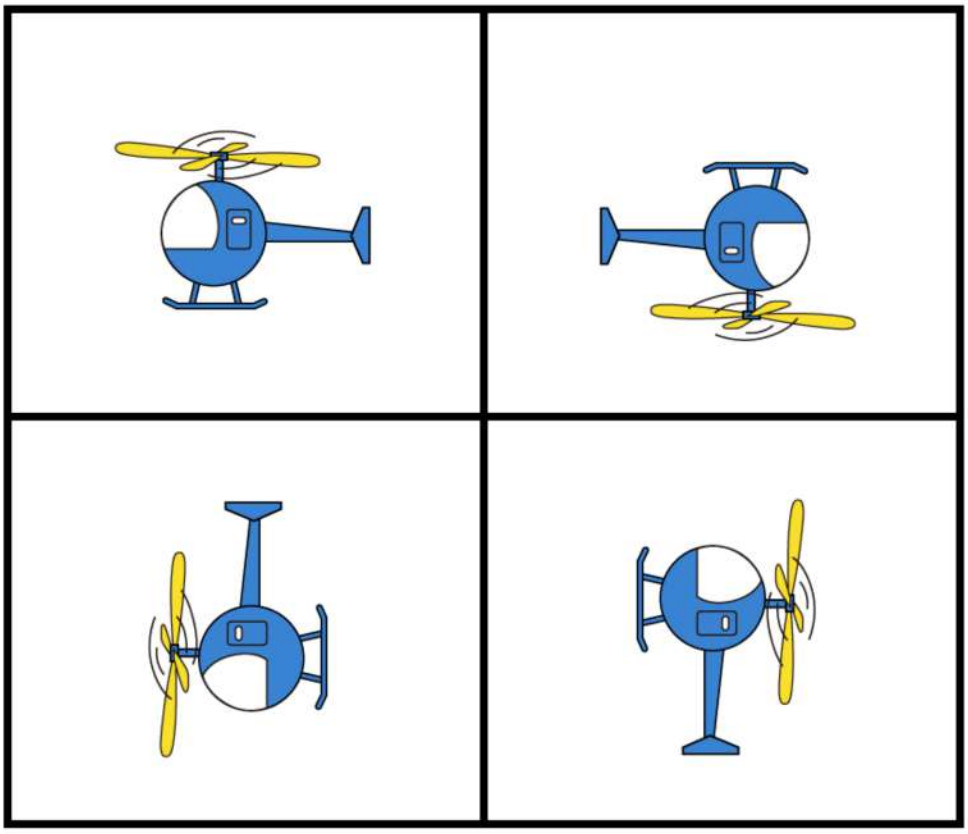

図形の回転6

なまえ

うえの　みほんのずを　やじるしのむきに

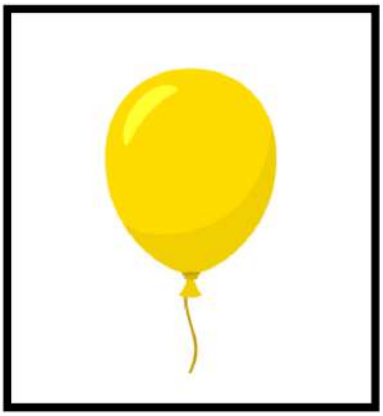

2かい　まわすと　どうなりますか？
ただしいものに　〇を　つけましょう

1かいめ

2かいめ

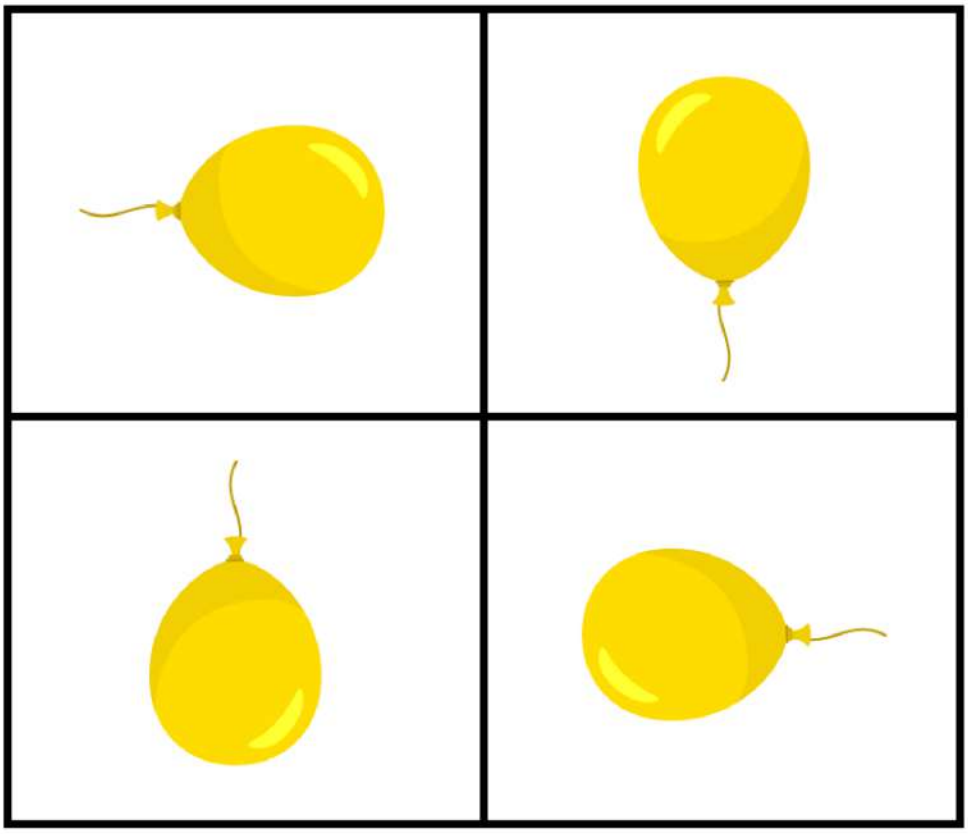

図形の回転7

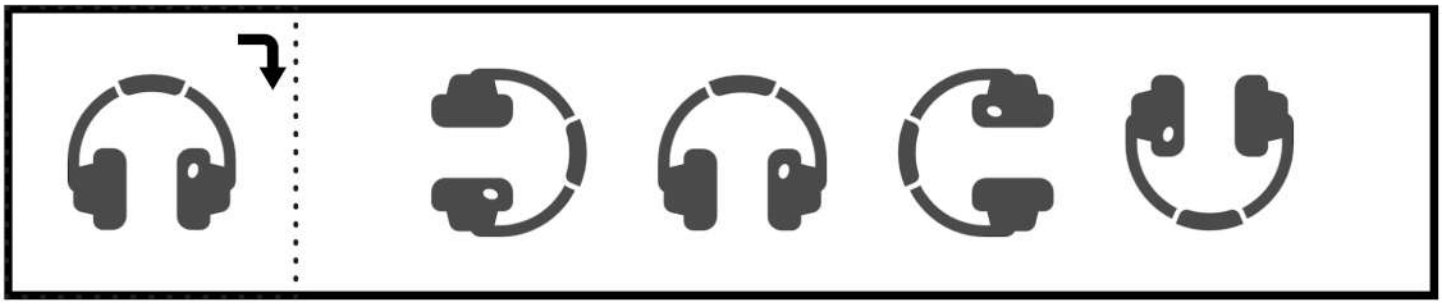

なまえ

ひだりの　みほんのずを
やじるしのむきに　まわすと　どれになりますか？
ただしいものに　〇を　つけましょう

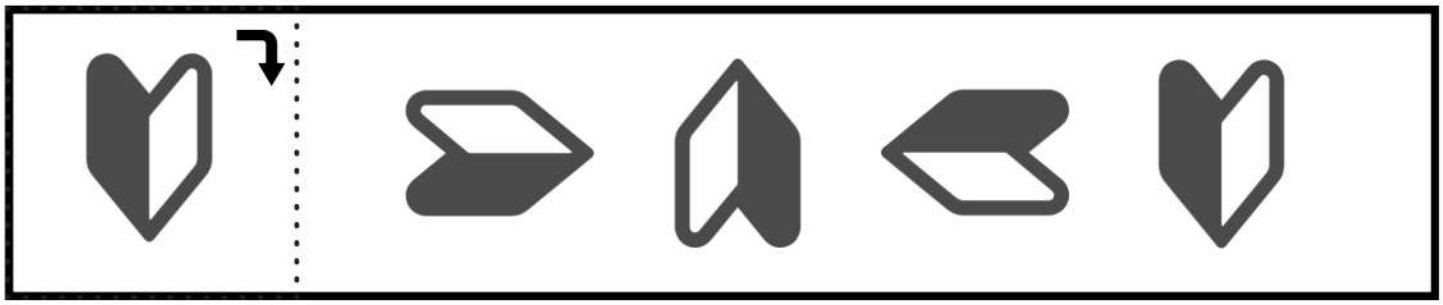

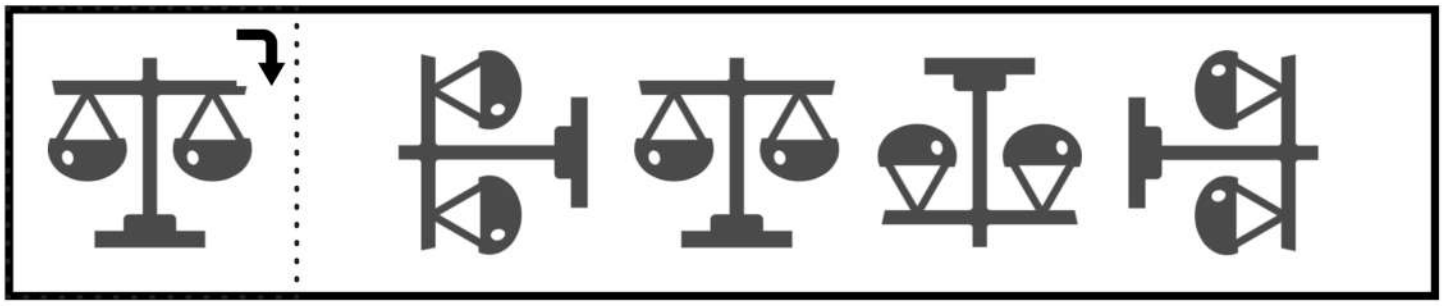

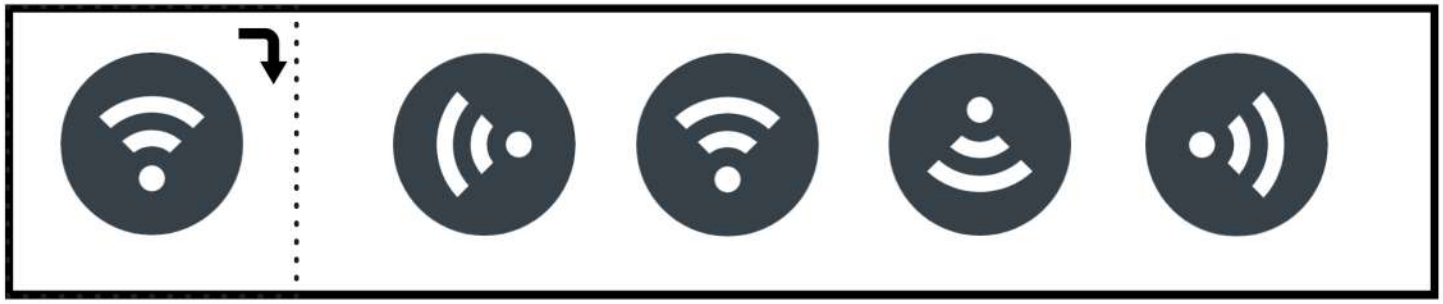

図形の回転8

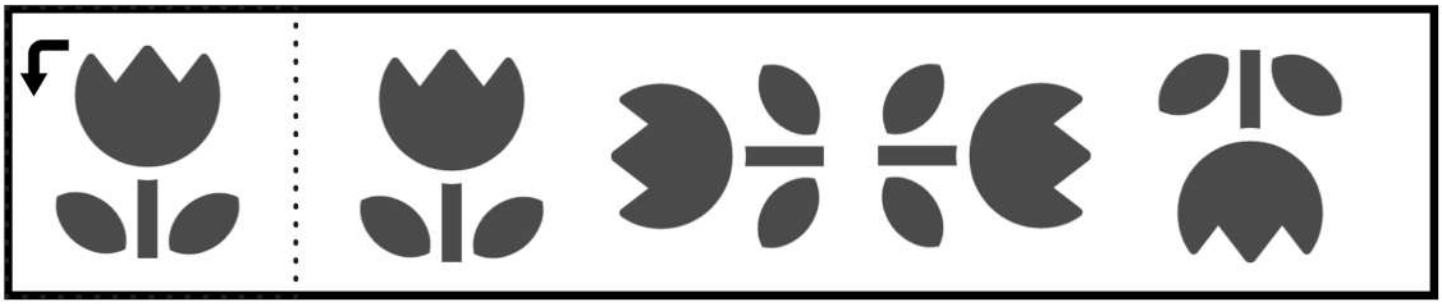

なまえ

ひだりの　みほんのずを
やじるしのむきに　まわすと　どれになりますか？
ただしいものに　〇を　つけましょう

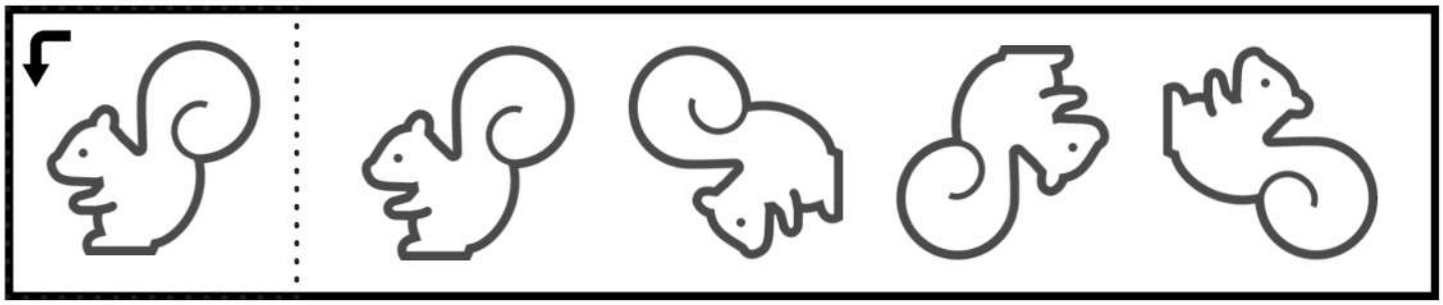

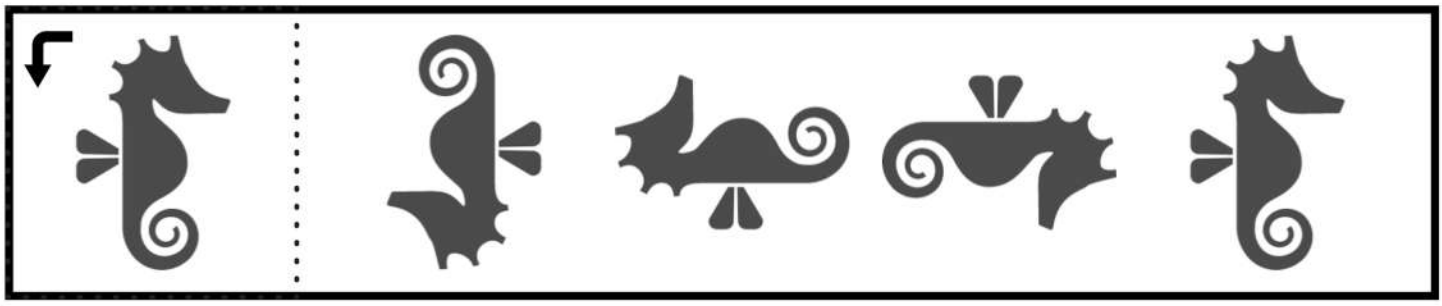

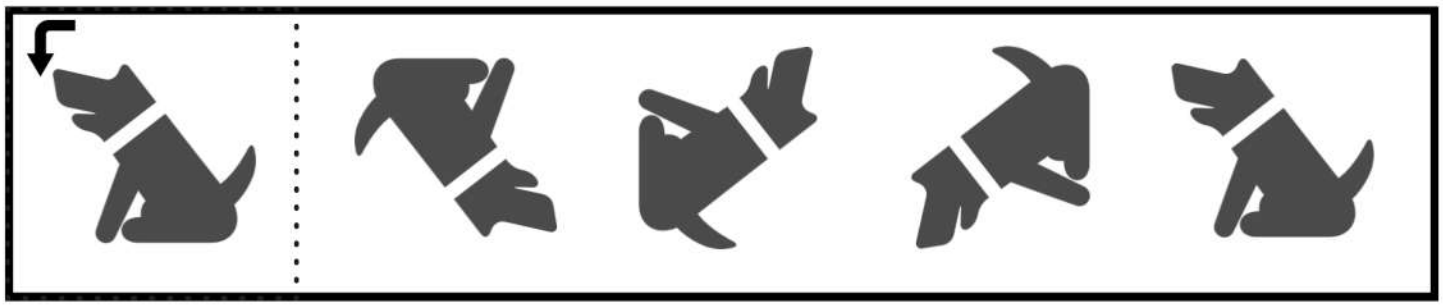

図形の回転9

なまえ

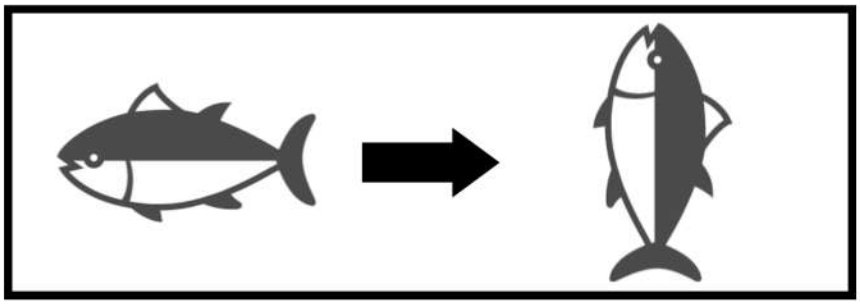

おてほんと　おはじ　かいてんを
したらどれになりますか？
ただしいものに　まるをしましょう

おてほん

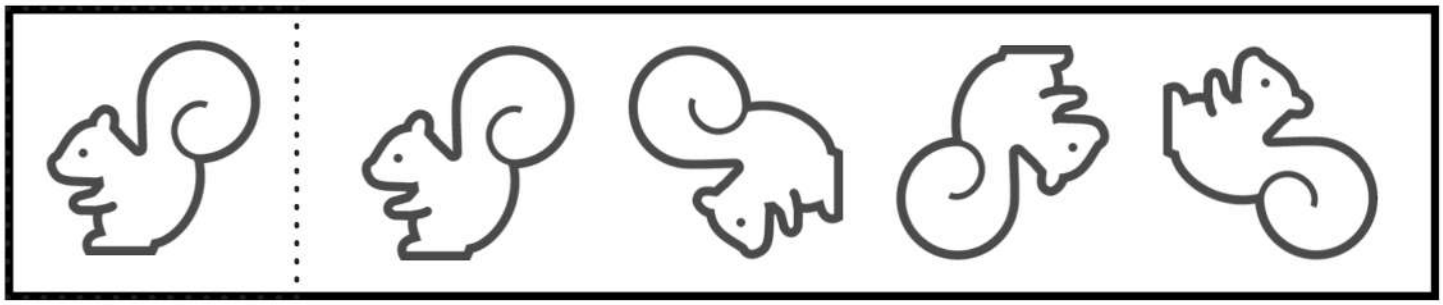

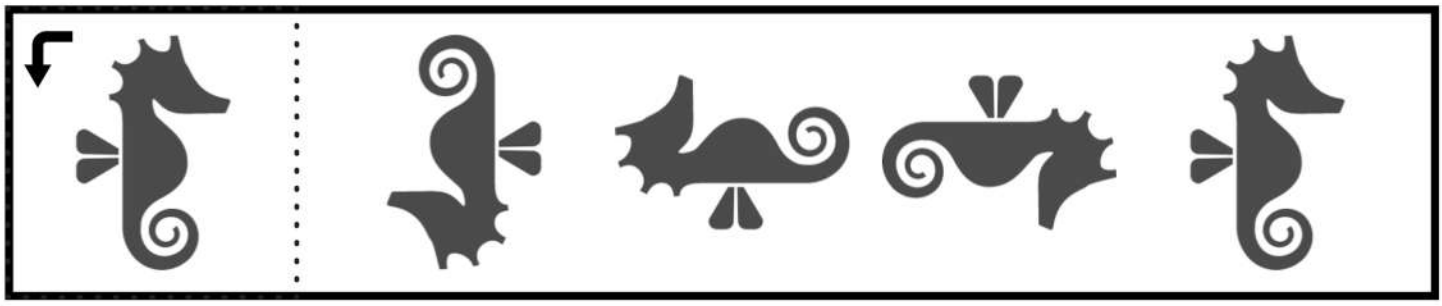

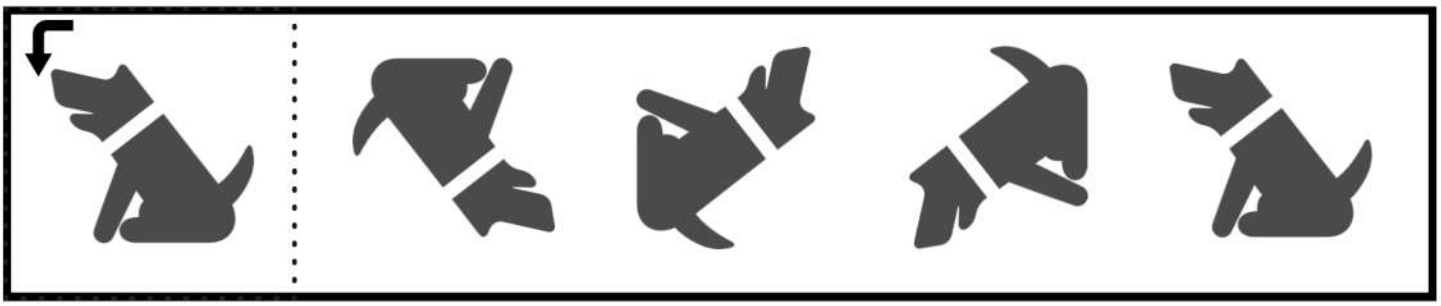

図形の回転10

なまえ

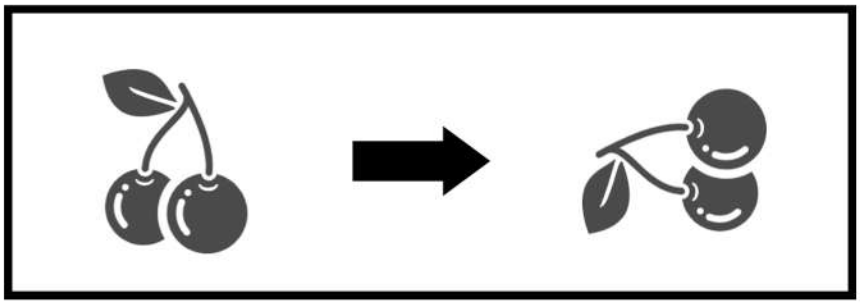

おてほんと　おはじ　かいてんを
したらどれになりますか？
ただしいものに　まるをしましょう

おてほん

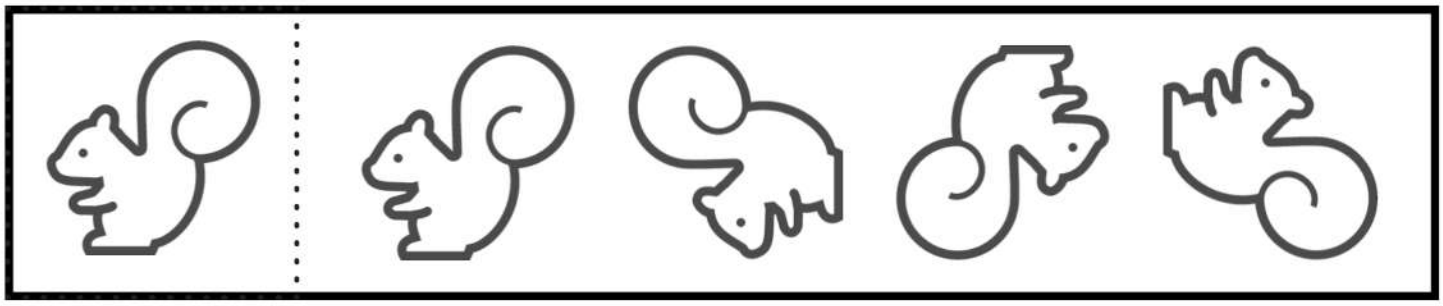

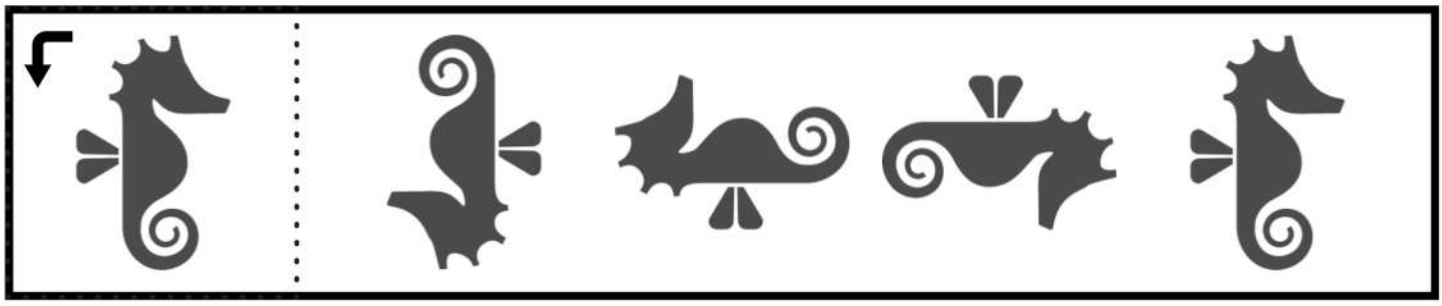

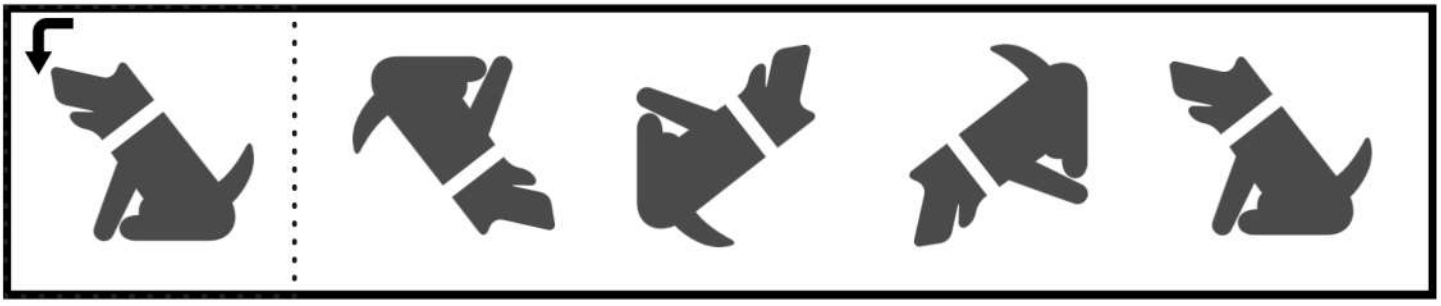